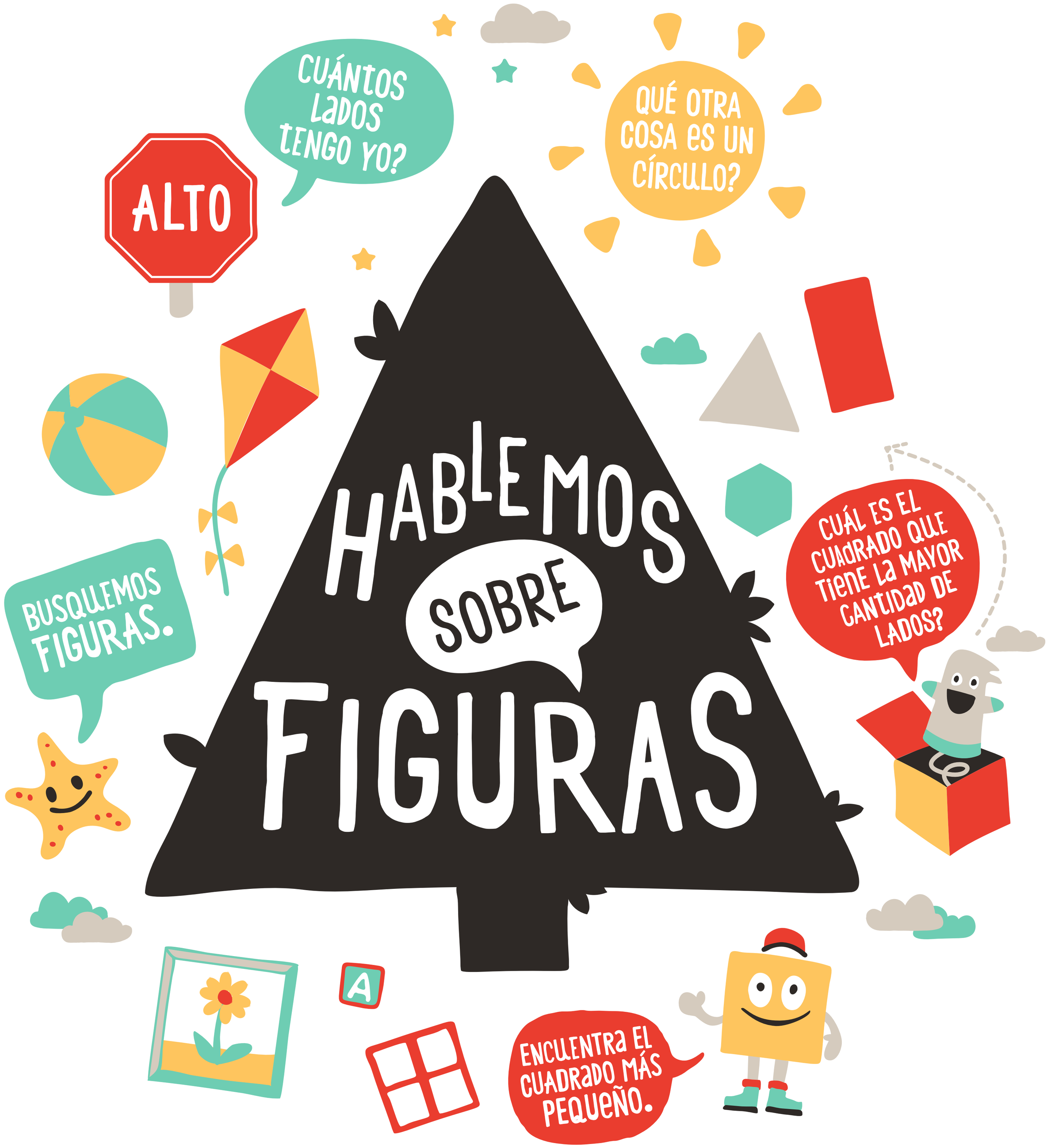
CUÁNTOS LADOS TENGO YO?
QUÉ OTRA COSA ES UN CÍRCULO?
ALTO
HABLEMOS SOBRE FIGURAS
CUÁL ES EL CUADRADO QUE TIENE LA MAYOR CANTIDAD DE LADOS?
BUSQUEMOS FIGURAS.
A
ENCUENTRA EL CUADRADO MÁS PEQUEÑO.